まいにちのプリント 年長ぐみ

おなじ ひらがな1

がつ　にち　ようび

なまえ

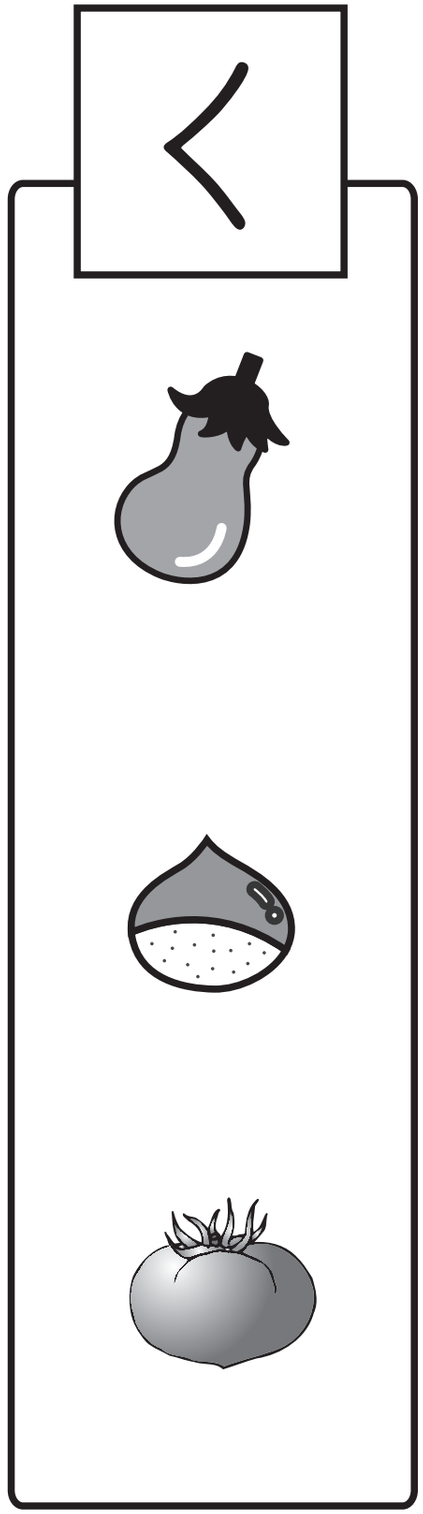

□の もじが つく えは どれかな。
ただしい えに ○を かきましょう。

●おうちの かたへ

それぞれ、絵の名前をいってから問題に答えることからはじめてみましょう。

© shogakukan

MK0401

がつ　　にち　　ようび

なまえ

●おうちの　かたへ

具体的な物の、数の量を認識する練習です。それぞれの物の数をかぞえて、上の絵の数に対応するものを選びましょう。

まいにちのプリント　年長（ねんちょう）ぐみ

おなじ　かず 1

SK0401

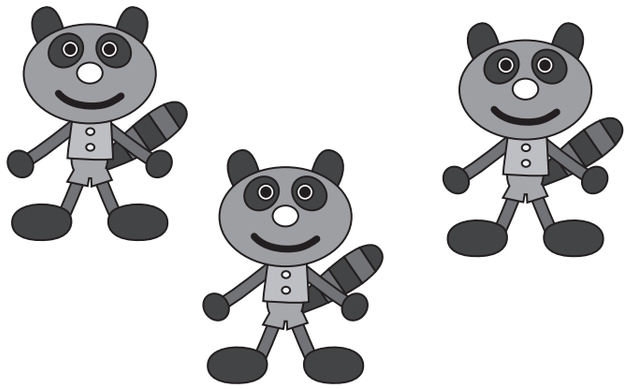

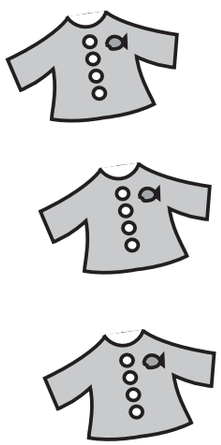

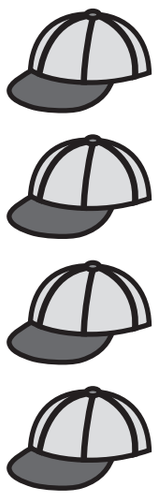

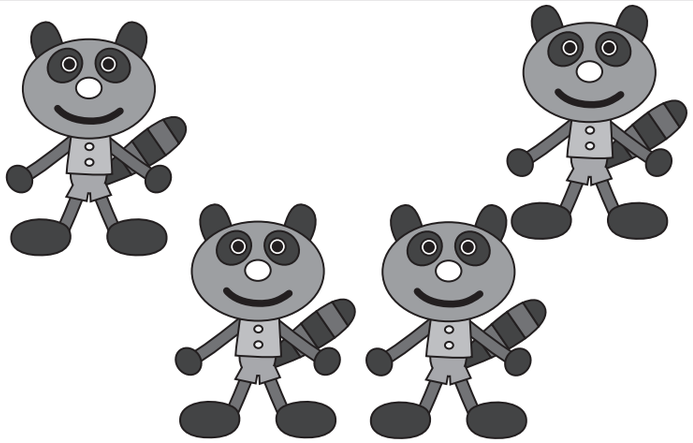

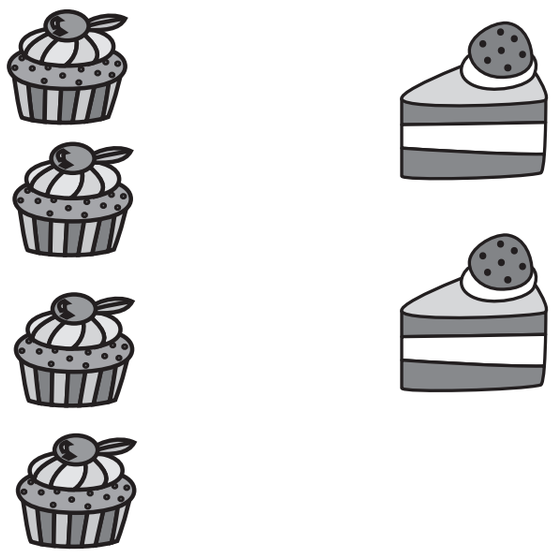

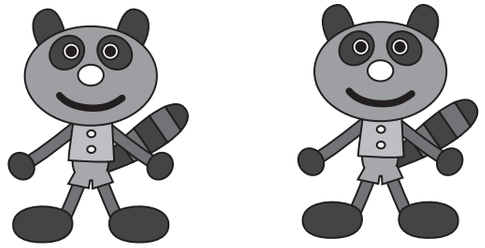

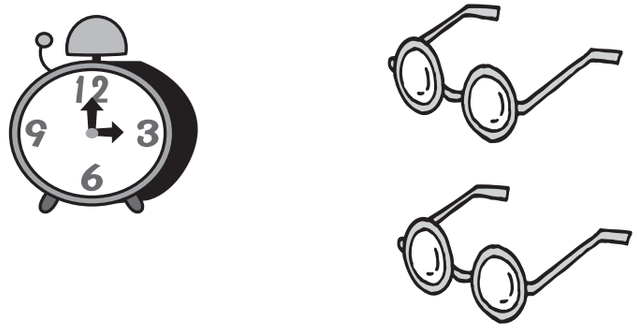

うえの　えと　おなじ　かずは　どちらかな。

□に　○を　かきましょう。

© shogakukan

がつ　　にち　　ようび

なまえ

●おうちの　かたへ
同じ三角形を探す弁別あそびです。同じ形を探し、形への認識を深めます。

まいにちのプリント　年長（ねんちょう）ぐみ

おなじ　かたち１

KK0401

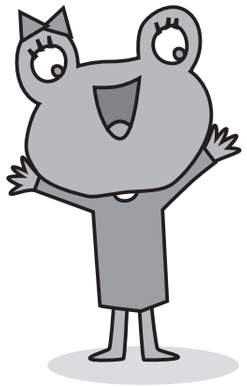

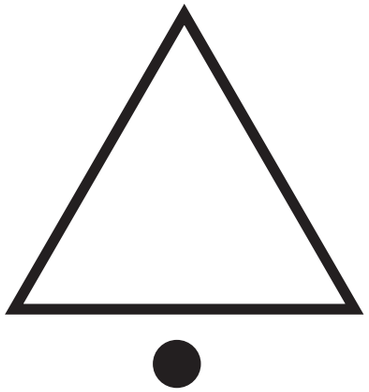

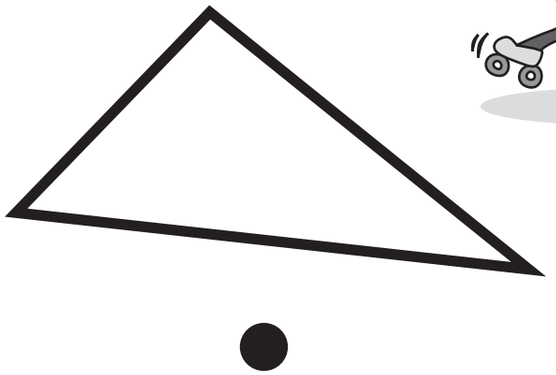

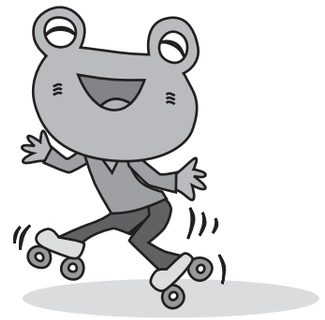

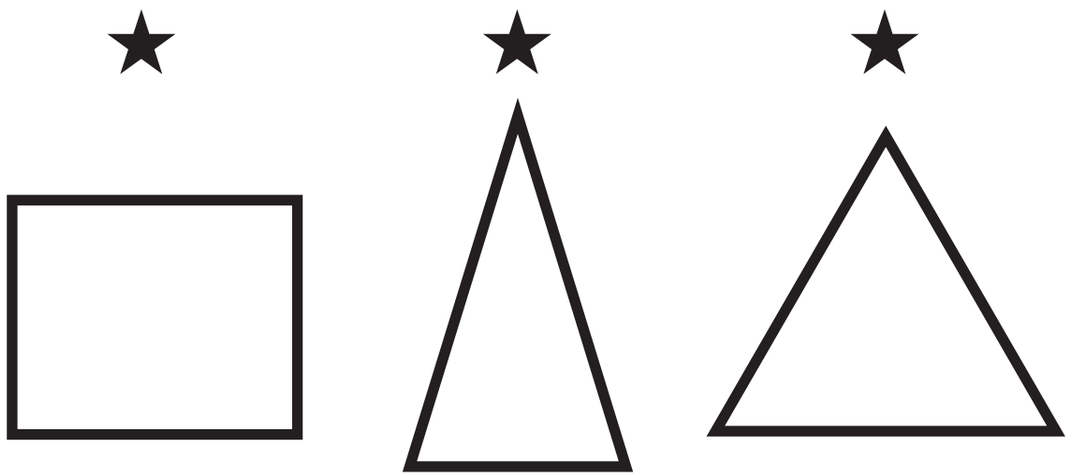

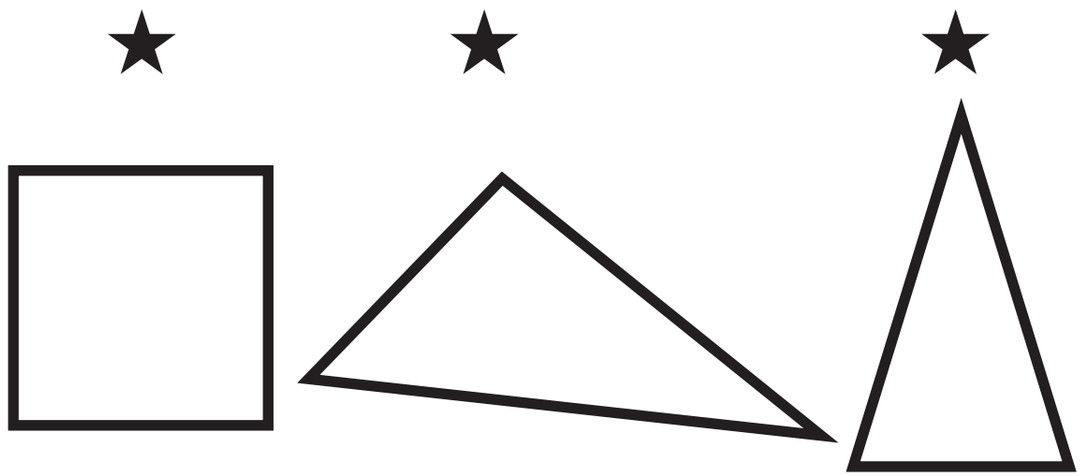

おなじ　かたちは　どれかな。●と　★を　むすびましょう。

© shogakukan

まいにちのプリント 年長ぐみ

おなじ なかま 1

がつ　にち　ようび

なまえ

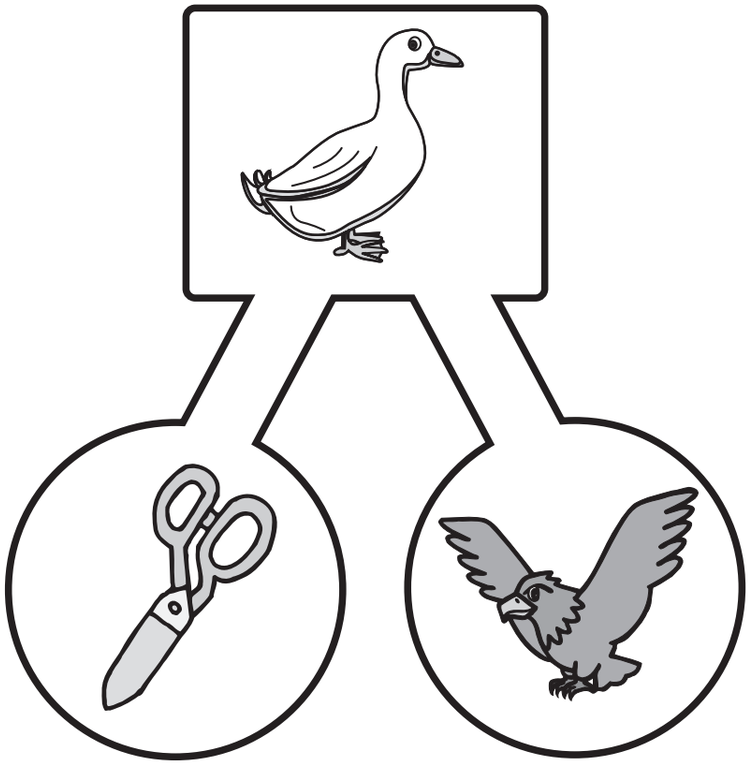

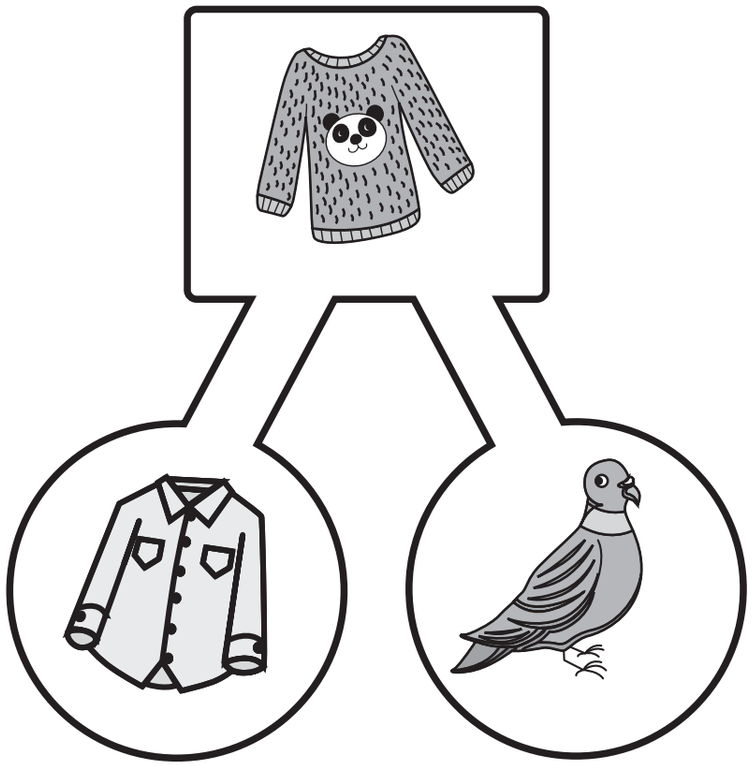

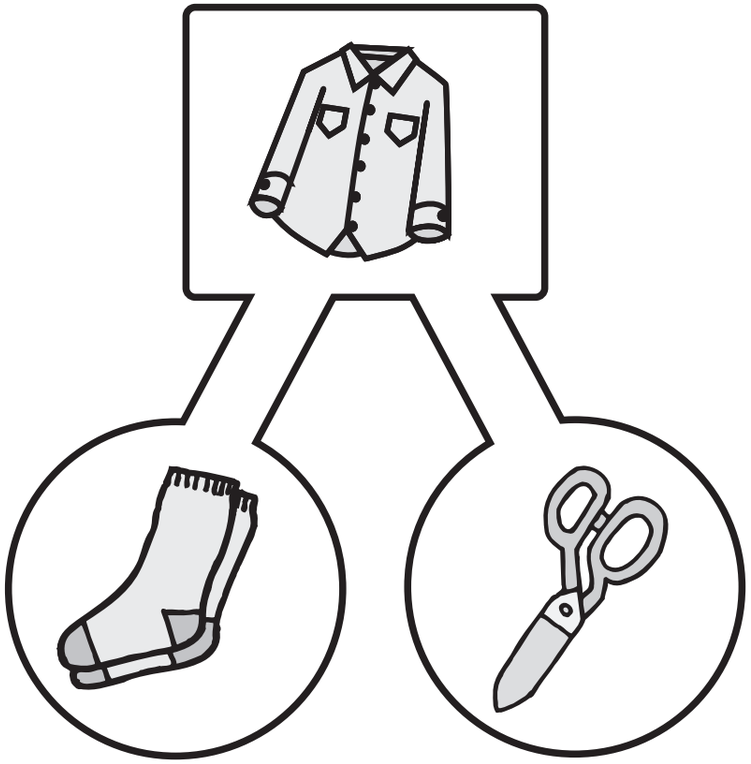

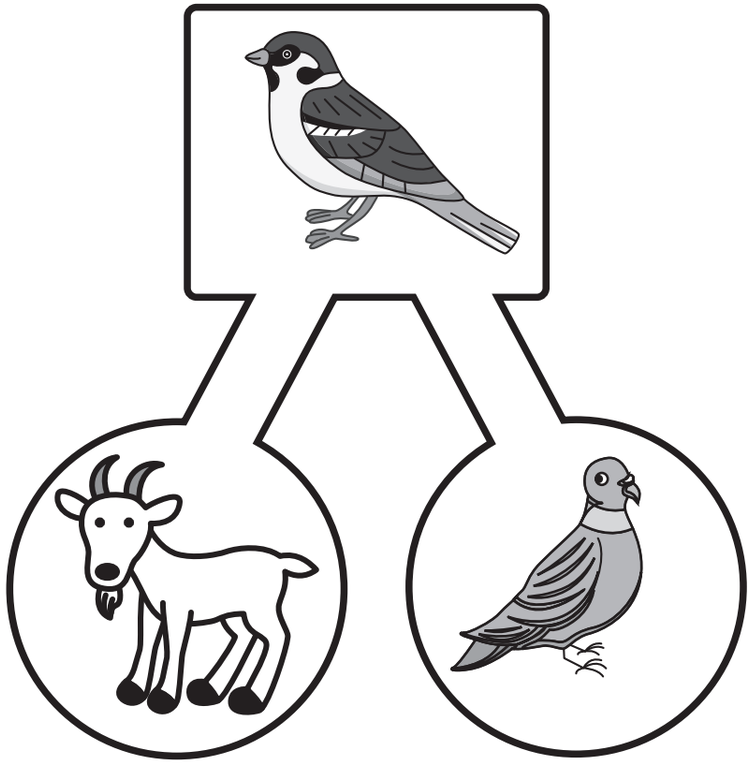

□の えと おなじ なかまは どちらかな。
せんを ひきましょう。

●おうちの かたへ

仲間わけの学習です。それぞれのグループの要素をしっかり認識しましょう。まずは、名前を言わせ「どんな仲間かな」と考えさせてみましょう。

© shogakukan

CK0401

がつ　にち　ようび

なまえ

□の もじが つく えは どれかな。
ただしい えに ○を かきましょう。
それぞれの えの なまえを いって みましょう。

く

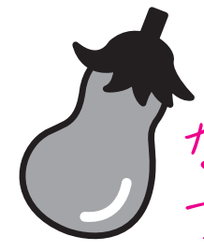

なす

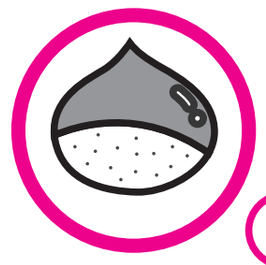

くり

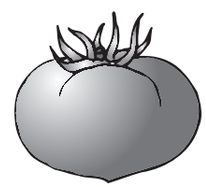

（トマト）
とまと

へ

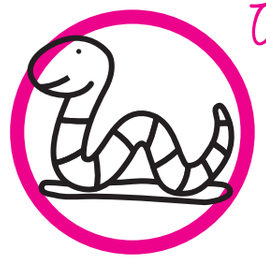

へび

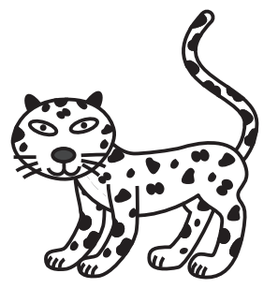

ひょう

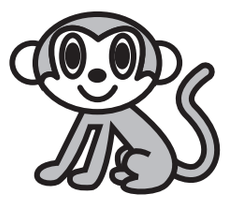

さる

し

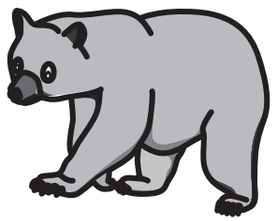

くま

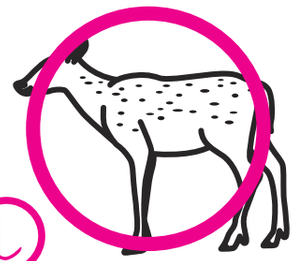

しか

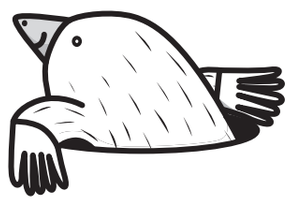

もぐら

つ

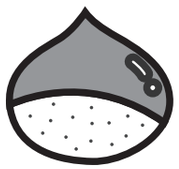

くり

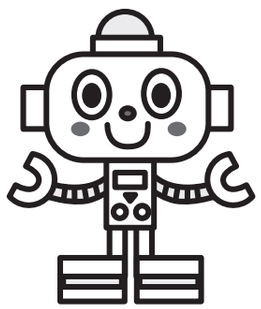

（ロボット）
ろぼっと

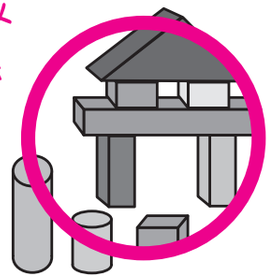

つみき

●おうちの　かたへ
それぞれ、絵の名前をいってから問題に答えることからはじめてみましょう。

© shogakukan

がつ　　にち　　ようび

なまえ

●おうちの　かたへ

具体的な物の、数の量を認識する練習です。それぞれの物の数をかぞえて、上の絵の数に対応するものを選びましょう。

まいにちのプリント　年長（ねんちょう）ぐみ

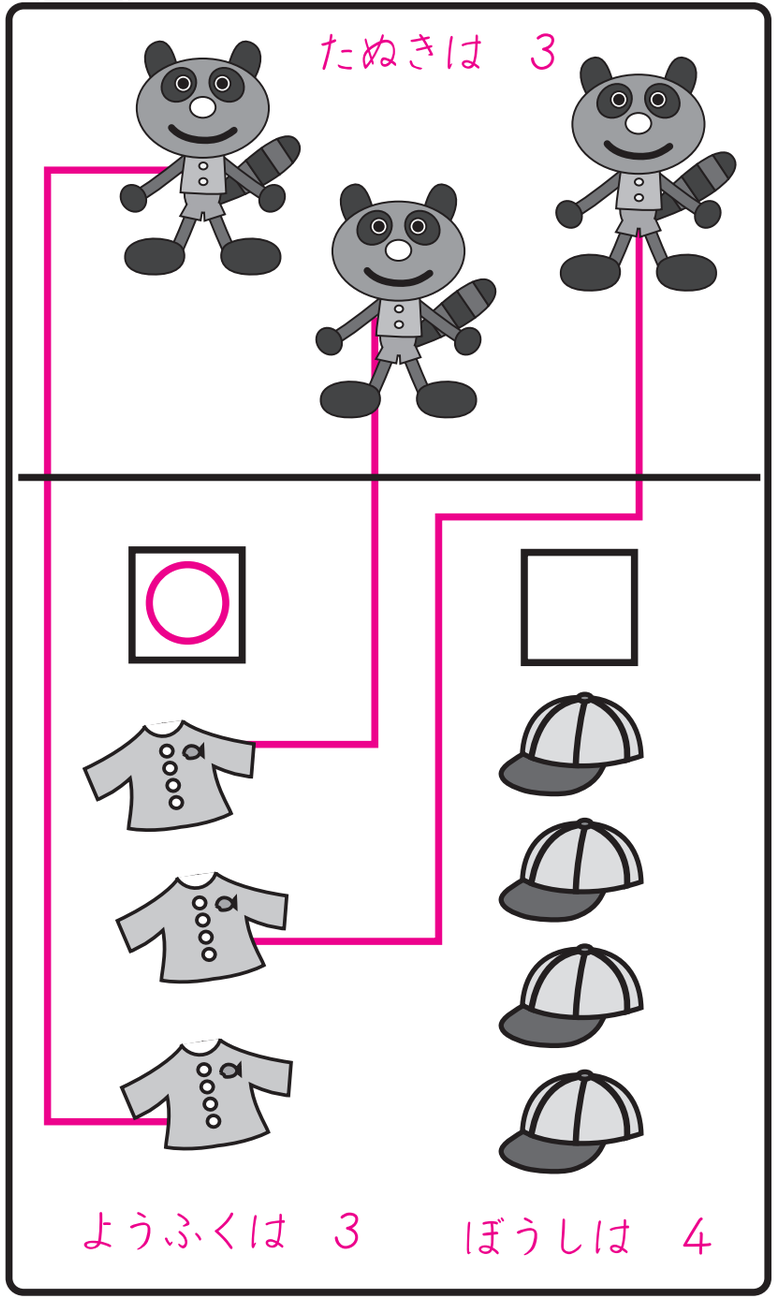

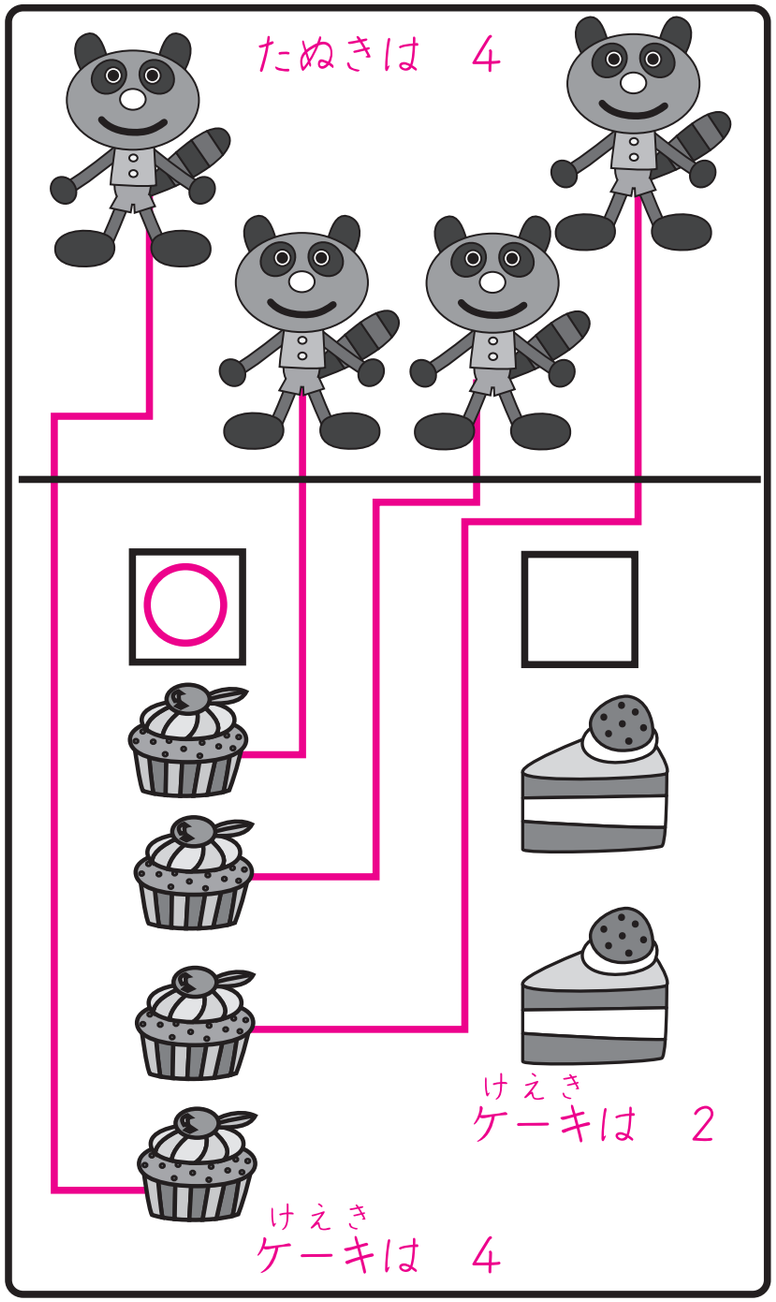

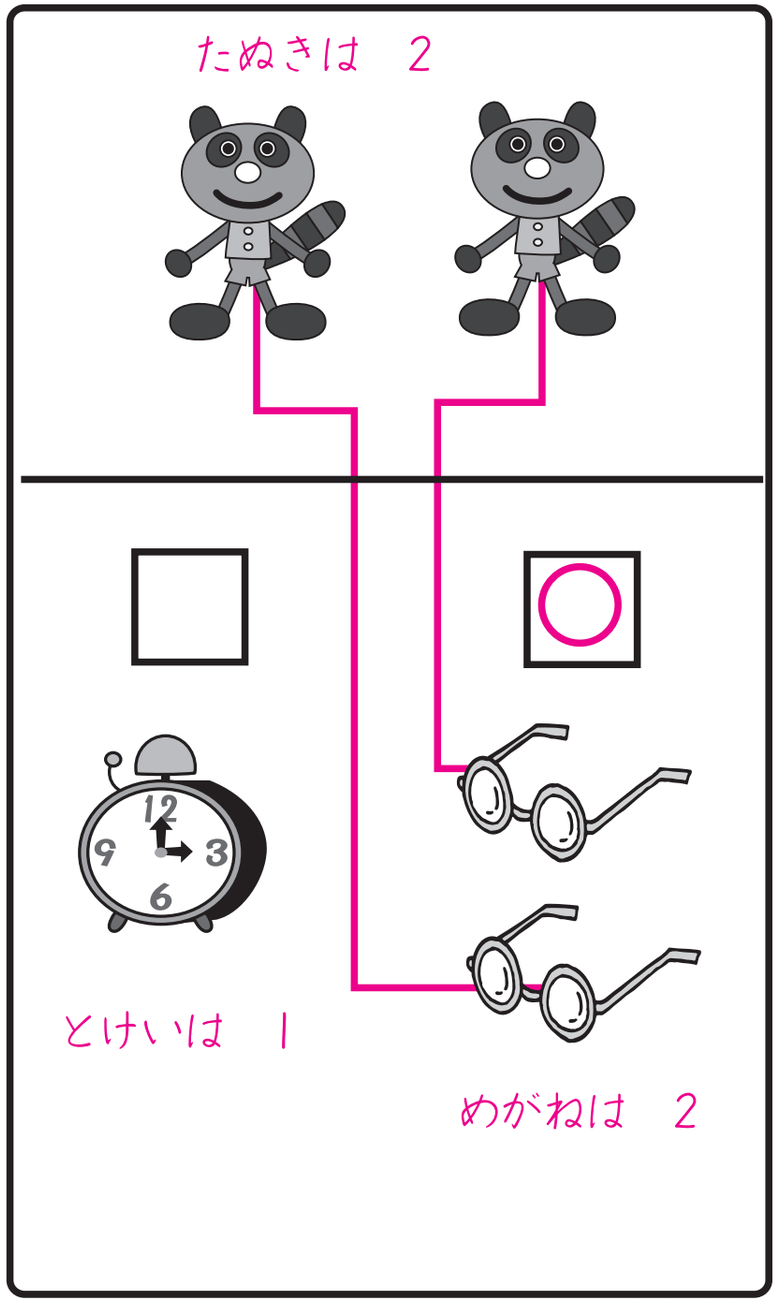

おなじ　かず 1

SK0401

うえの　えと　おなじ　かずは　どちらかな。

□に　○を　かきましょう。　うえの　えと　したの　えを　ゆびで　あわせて　みよう。

© shogakukan

がつ　　にち　　ようび

なまえ

●おうちの　かたへ
同じ三角形を探す弁別あそびです。同じ形を探し、形への認識を深めます。

まいにちのプリント　年長（ねんちょう）ぐみ

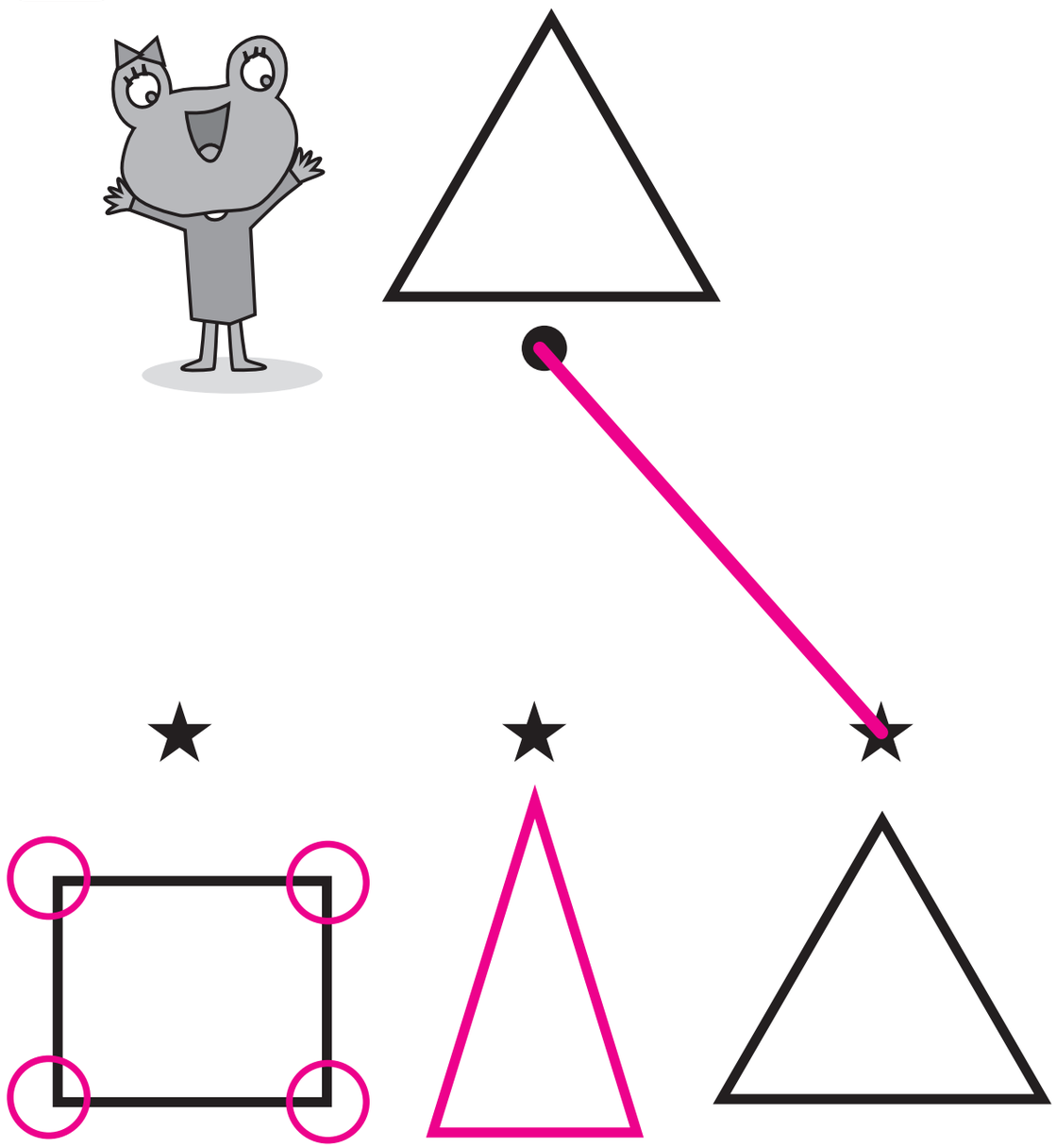

おなじ　かたち１

KK0401

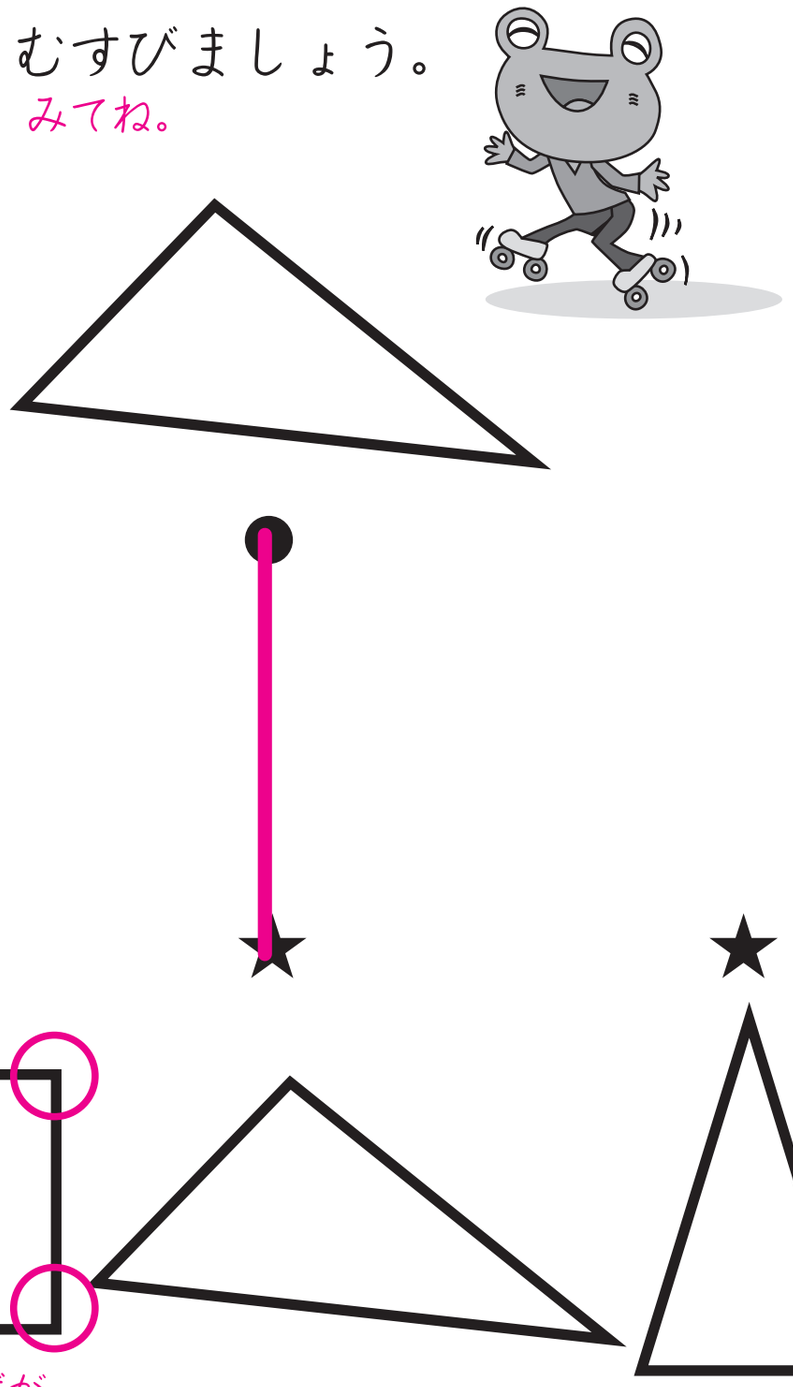

おなじ　かたちは　どれかな。●と　★を　むすびましょう。
うえの　かたちと　したの　かたちを　よく　みくらべて　みてね。

かどの　かずが
ちがうよ。

みっつの　せんの
ながさが　ちがうね。

かどの　かずが
ちがうよ。

かたちが
ちがうね。

© shogakukan

まいにちのプリント 年長ぐみ

おなじ なかま 1

がつ　にち　ようび

なまえ

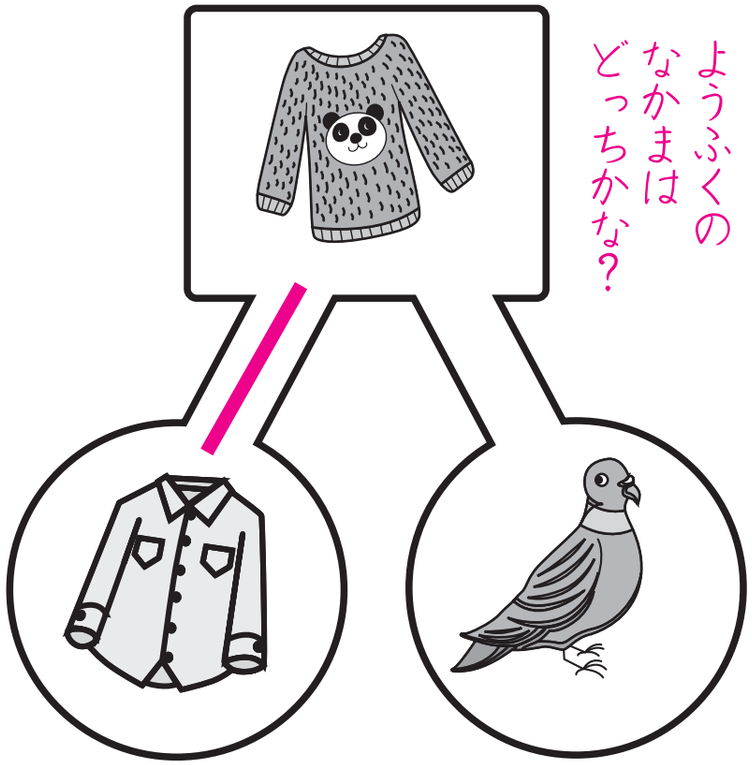

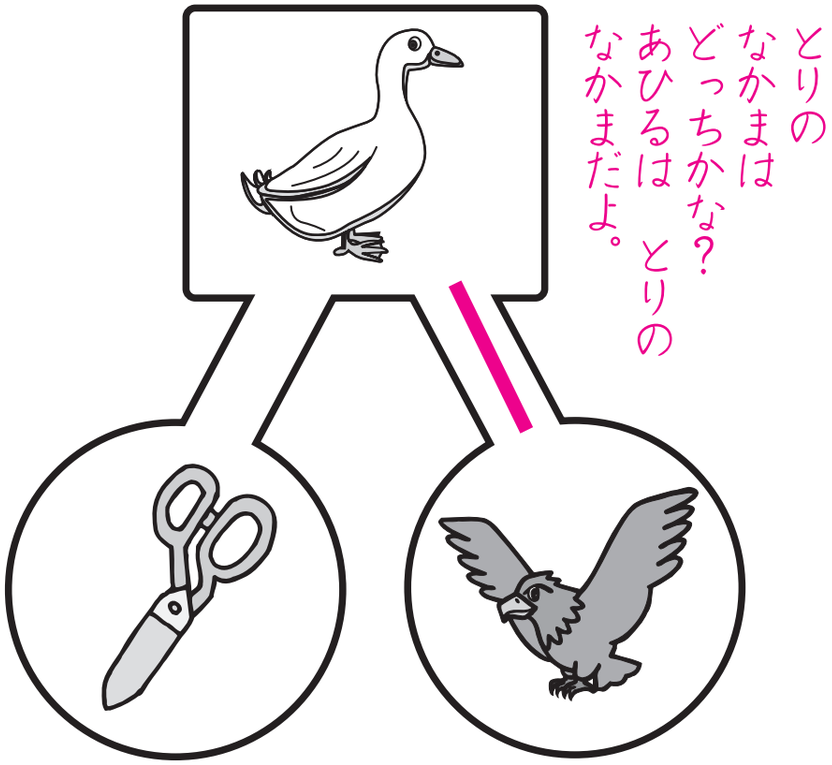

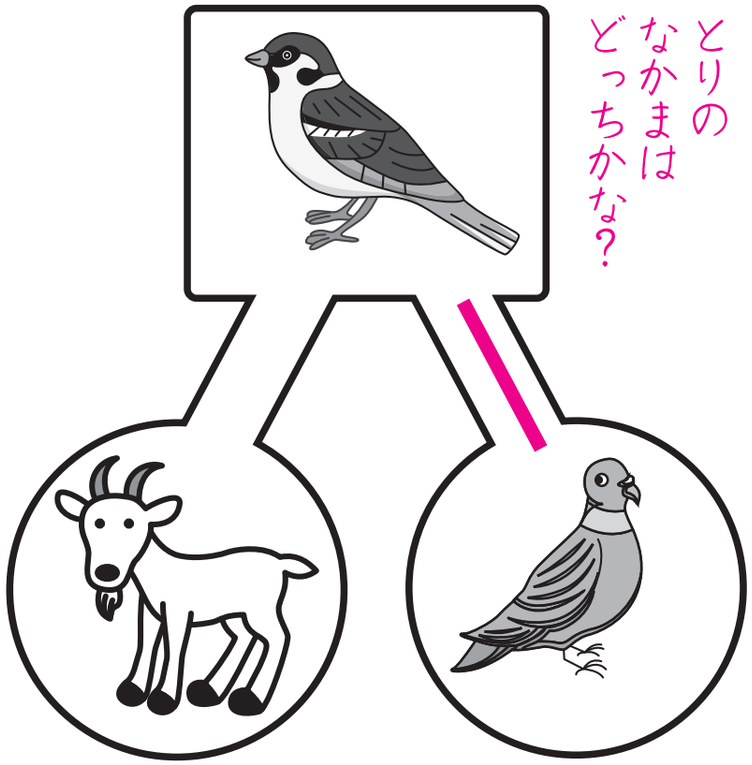

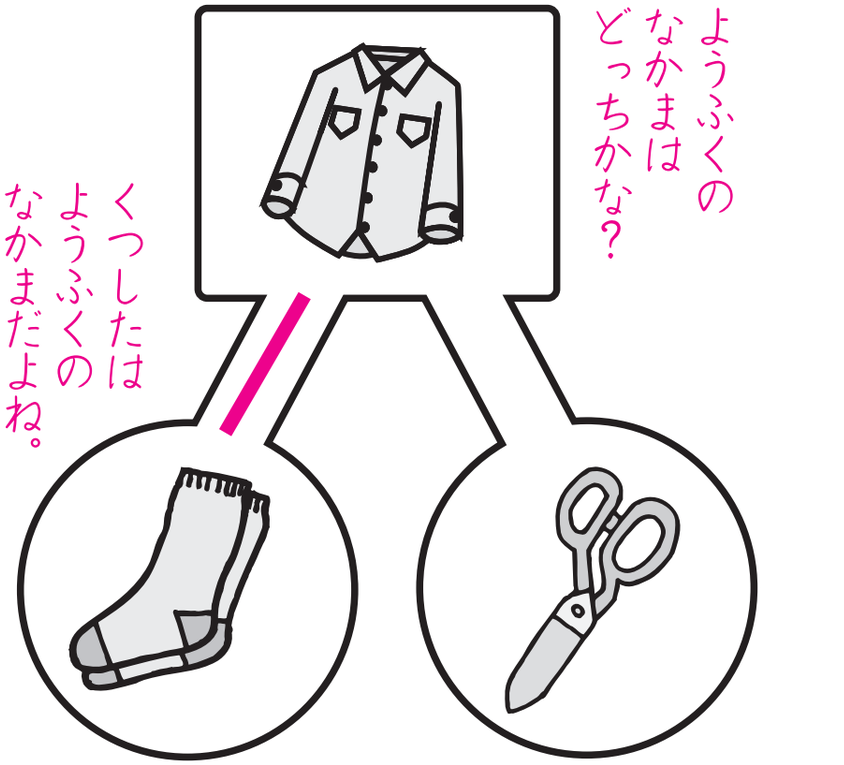

□の えと おなじ なかまは どちらかな。
せんを ひきましょう。
それぞれ どんな なかまに なるのかを かんがえて みよう。

●おうちの かたへ

仲間わけの学習です。それぞれのグループの要素をしっかり認識しましょう。まずは、名前を言わせ「どんな仲間かな」と考えさせてみましょう。

© shogakukan